Centralna Komisja Egzaminacyjna

Arkusz zawiera informacje prawnie chronione do momentu rozpoczęcia egzaminu.

Układ graficzny © CKE 2010

WPISUJE ZDAJĄCY

KOD **PESEL**

Miejsce na naklejkę z kodem

EGZAMIN MATURALNY Z MATEMATYKI

POZIOM ROZSZERZONY

MAJ 2010

1. Sprawdź, czy arkusz egzaminacyjny zawiera 24 strony (zadania 1–11). Ewentualny brak zgłoś przewodniczącemu zespołu nadzorującego egzamin.
2. Rozwiązania zadań i odpowiedzi wpisuj w miejscu na to przeznaczonym.
3. Pamiętaj, że pominięcie argumentacji lub istotnych obliczeń w rozwiązaniu zadania otwartego może spowodować, że za to rozwiązanie nie będziesz mógł dostać pełnej liczby punktów.
4. Pisz czytelnie i używaj tylko długopisu lub pióra z czarnym tuszem lub atramentem.
5. Nie używaj korektora, a błędne zapisy wyraźnie przekreśl.
6. Pamiętaj, że zapisy w brudnopisie nie będą oceniane.
7. Możesz korzystać z zestawu wzorów matematycznych, cyrkla i linijki oraz kalkulatora.
8. Na karcie odpowiedzi wpisz swój numer PESEL i przyklej naklejkę z kodem.
9. Nie wpisuj żadnych znaków w części przeznaczonej dla egzaminatora.

Czas pracy: 180 minut

Liczba punktów do uzyskania: 50

MMA-R1_1P-102

Zadanie 1. *(4 pkt)*

Rozwiąż nierówność $|2x+4|+|x-1|\le 6$.

Wypełnia egzaminator	**Nr zadania**	**1.**
	Maks. liczba pkt	**4**
	Uzyskana liczba pkt	

Zadanie 2. *(4 pkt)*

Wyznacz wszystkie rozwiązania równania $2\cos^2 x - 5\sin x - 4 = 0$ należące do przedziału $\langle 0, 2\pi \rangle$.

Wypełnia egzaminator	**Nr zadania**	**2.**
	Maks. liczba pkt	**4**
	Uzyskana liczba pkt	

Zadanie 3. *(4 pkt)*

Bok kwadratu $ABCD$ ma długość 1. Na bokach BC i CD wybrano odpowiednio punkty E i F umieszczone tak, by $|CE| = 2|DF|$. Oblicz wartość $x = |DF|$, dla której pole trójkąta AEF jest najmniejsze.

Wypełnia egzaminator	**Nr zadania**	**3.**
	Maks. liczba pkt	**4**
	Uzyskana liczba pkt	

Zadanie 4. *(4 pkt)*

Wyznacz wartości a i b współczynników wielomianu $W(x) = x^3 + ax^2 + bx + 1$ wiedząc, że $W(2) = 7$ oraz, że reszta z dzielenia $W(x)$ przez $(x-3)$ jest równa 10.

Wypełnia egzaminator	**Nr zadania**	**4.**
	Maks. liczba pkt	**4**
	Uzyskana liczba pkt	

Zadanie 5. *(5 pkt)*

O liczbach a, b, c wiemy, że ciąg (a, b, c) jest arytmetyczny i $a+c=10$, zaś ciąg $(a+1, b+4, c+19)$ jest geometryczny. Wyznacz te liczby.

Wypełnia egzaminator	**Nr zadania**	**5.**
	Maks. liczba pkt	**5**
	Uzyskana liczba pkt	

Zadanie 6. *(5 pkt)*

Wyznacz wszystkie wartości parametru m, dla których równanie $x^2 + mx + 2 = 0$ ma dwa różne pierwiastki rzeczywiste takie, że suma ich kwadratów jest większa od $2m^2 - 13$.

Wypełnia egzaminator	**Nr zadania**	**6.**
	Maks. liczba pkt	**5**
	Uzyskana liczba pkt	

Zadanie 7. *(6 pkt)*

Punkt $A=(-2,5)$ jest jednym z wierzchołków trójkąta równoramiennego ABC, w którym $|AC|=|BC|$. Pole tego trójkąta jest równe 15. Bok BC jest zawarty w prostej o równaniu $y=x+1$. Oblicz współrzędne wierzchołka C.

Wypełnia egzaminator	**Nr zadania**	**7.**
	Maks. liczba pkt	**6**
	Uzyskana liczba pkt	

Zadanie 8.

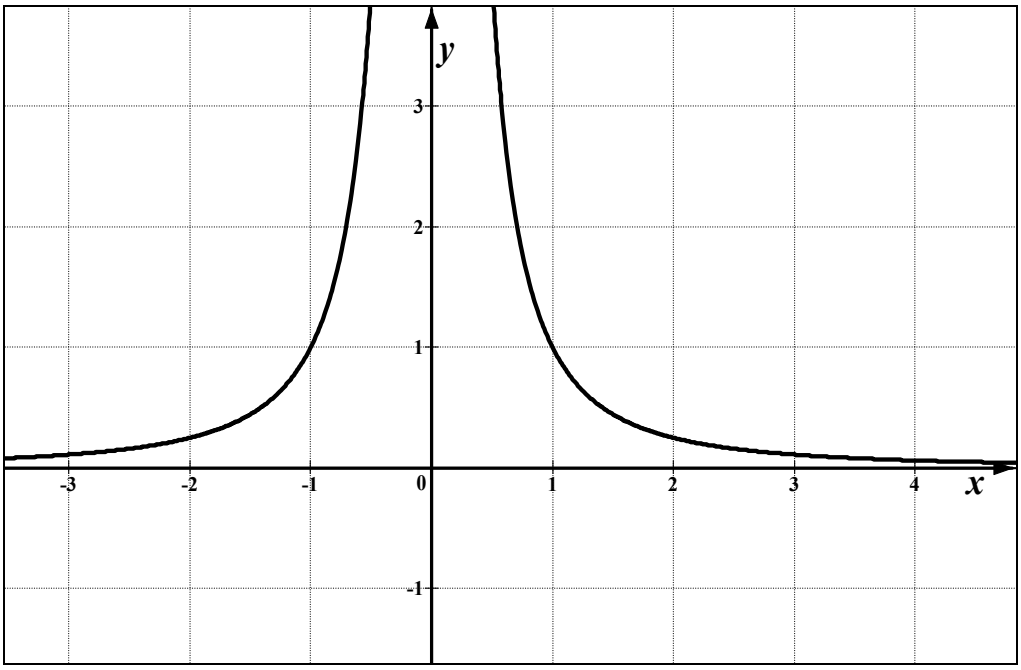

(5 pkt)

Rysunek przedstawia fragment wykresu funkcji $f(x)=\frac{1}{x^2}$. Przeprowadzono prostą równoległą do osi Ox, która przecięła wykres tej funkcji w punktach A i B. Niech $C=(3,-1)$. Wykaż, że pole trójkąta ABC jest większe lub równe 2.

Wypełnia egzaminator	**Nr zadania**	**8.**
	Maks. liczba pkt	**5**
	Uzyskana liczba pkt	

Zadanie 9.

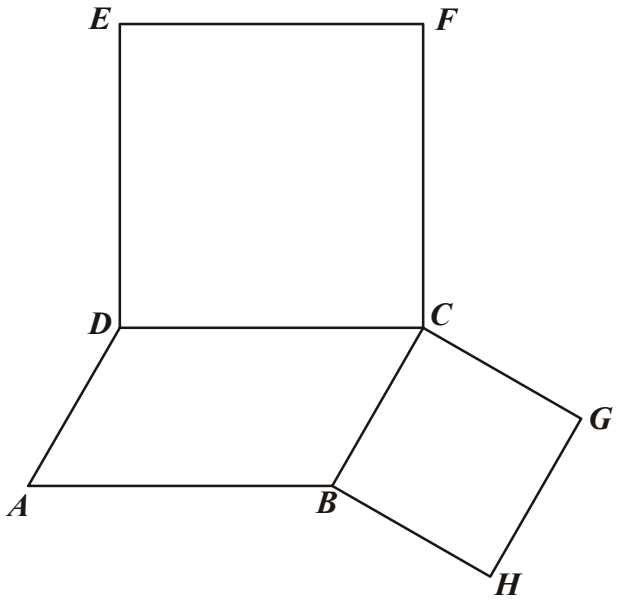

(4 pkt)

Na bokach *BC* i *CD* równoległoboku *ABCD* zbudowano kwadraty *CDEF* i *BCGH* (zobacz rysunek). Udowodnij, że $|AC| = |FG|$.

Wypełnia egzaminator	**Nr zadania**	**9.**
	Maks. liczba pkt	**4**
	Uzyskana liczba pkt	

Zadanie 10. *(4 pkt)*

Oblicz prawdopodobieństwo tego, że w trzech rzutach symetryczną sześcienną kostką do gry suma kwadratów liczb uzyskanych oczek będzie podzielna przez 3.

Wypełnia egzaminator	**Nr zadania**	**10.**
	Maks. liczba pkt	**4**
	Uzyskana liczba pkt	

Zadanie 11. *(5 pkt)*

W ostrosłupie prawidłowym trójkątnym krawędź podstawy ma długość a. Ściany boczne są trójkątami ostrokątnymi. Miara kąta między sąsiednimi ścianami bocznymi jest równa 2α. Wyznacz objętość tego ostrosłupa.

Wypełnia egzaminator	**Nr zadania**	**11.**
	Maks. liczba pkt	**5**
	Uzyskana liczba pkt	

BRUDNOPIS

PESEL

MMA-R1_1P-102

Miejsce na naklejkę
z nr PESEL

WYPEŁNIA ZDAJĄCY

WYPEŁNIA EGZAMINATOR

Nr zad.	Punkty						
	0	1	2	3	4	5	6
1	☐	☐	☐	☐	☐		
2	☐	☐	☐	☐	☐		
3	☐	☐	☐	☐	☐		
4	☐	☐	☐	☐	☐		
5	☐	☐	☐	☐	☐	☐	
6	☐	☐	☐	☐	☐	☐	
7	☐	☐	☐	☐	☐	☐	☐
8	☐	☐	☐	☐	☐	☐	
9	☐	☐	☐	☐	☐		
10	☐	☐	☐	☐	☐		
11	☐	☐	☐	☐	☐	☐	

SUMA PUNKTÓW ☐☐

D	☐	☐	☐	☐	☐	☐	☐	☐	☐	☐
	0	1	2	3	4	5	6	7	8	9
J	☐	☐	☐	☐	☐	☐	☐	☐	☐	☐
	0	1	2	3	4	5	6	7	8	9

KOD EGZAMINATORA

.....

Czytelny podpis egzaminatora

KOD ZDAJĄCEGO